Name:	
Klasse/Jahrgang:	

Standardisierte kompetenzorientierte
schriftliche Reife- und Diplomprüfung

BHS

10. Mai 2017

Angewandte Mathematik

Teil A + Teil B (Cluster 5)

BMB
Bundesministerium
für Bildung

Hinweise zur Aufgabenbearbeitung

Liebe Kandidatin! Lieber Kandidat!

Das vorliegende Aufgabenheft enthält 5 Teil-A-Aufgaben und 4 Teil-B-Aufgaben mit jeweils unterschiedlich vielen Teilaufgaben. Die Teilaufgaben sind unabhängig voneinander bearbeitbar. Ihnen stehen insgesamt 270 Minuten an reiner Arbeitszeit für Teil A und Teil B zur Verfügung.

Verwenden Sie für die Bearbeitung einen nicht radierbaren, blau oder schwarz schreibenden Stift. Bei Konstruktionsaufgaben ist auch die Verwendung eines Bleistifts möglich.

Verwenden Sie für die Bearbeitung ausschließlich das Aufgabenheft und die Ihnen zur Verfügung gestellten Antwortblätter. Schreiben Sie auf der ersten Seite des Aufgabenheftes Ihren Namen in das dafür vorgesehene Feld und auf jedes Antwortblatt Ihren Schülercode. Geben Sie bei der Beantwortung jeder Teilaufgabe deren Bezeichnung (z. B.: 3c) an.

In die Beurteilung wird alles einbezogen, was nicht durchgestrichen ist. Streichen Sie Notizen durch.

Die Verwendung von durch die Schulbuchaktion approbierten Formelheften und von elektronischen Hilfsmitteln (z. B. grafikfähige Taschenrechner oder andere entsprechende Technologie) ist erlaubt, sofern keine Kommunikationsmöglichkeit (z. B. via Internet, Intranet, Bluetooth, Mobilfunknetzwerke etc.) gegeben ist und keine Eigendaten in die elektronischen Hilfsmittel implementiert sind. Handbücher zu den elektronischen Hilfsmitteln sind in der Original-Druckversion oder in im elektronischen Hilfsmittel integrierter Form zulässig.

Abzugeben sind das Aufgabenheft und alle von Ihnen verwendeten Antwortblätter.

Handreichung für die Bearbeitung der SRDP in Angewandter Mathematik

- Jede Berechnung ist mit einem nachvollziehbaren Rechenansatz und einer nachvollziehbaren Dokumentation des Technologieeinsatzes (die verwendeten Ausgangsparameter und die verwendete Technologiefunktion müssen angegeben werden) durchzuführen.
- Selbst gewählte Variablen sind zu erklären und gegebenenfalls mit Einheiten zu benennen.
- Ergebnisse sind eindeutig hervorzuheben.
- Ergebnisse sind mit entsprechenden Einheiten anzugeben.
- Werden Diagramme oder Skizzen als Lösungen erstellt, so sind die Achsen zu skalieren und zu beschriften.
- Werden geometrische Skizzen erstellt, so sind die lösungsrelevanten Teile zu beschriften.
- Vermeiden Sie frühzeitiges Runden.
- Legen Sie allfällige Computerausdrucke der Lösung mit Ihrem Schülercode beschriftet bei.
- Wird eine Aufgabe mehrfach gerechnet, so sind alle Lösungswege bis auf einen zu streichen.

Es gilt folgender Beurteilungsschlüssel:

44–48 Punkte	Sehr gut
38–43 Punkte	Gut
32–37 Punkte	Befriedigend
22–31 Punkte	Genügend
0–21 Punkte	Nicht genügend

Erläuterung der Antwortformate

Die Teilaufgaben können folgende Antwortformate beinhalten: *offenes Antwortformat*, *halboffenes Antwortformat, Konstruktionsformat, Zuordnungsformat* und *Multiple-Choice-Format in der Variante „1 aus 5“*.

Offenes Antwortformat: Beim offenen Antwortformat kann die Bearbeitung der Aufgaben auf unterschiedliche Weise erfolgen, z. B. durch eine Berechnung oder durch eine Erstellung einer Grafik.

Halboffenes Antwortformat: Beim halboffenen Antwortformat soll die korrekte Antwort in eine vorgegebene Formel, Funktion etc. eingesetzt werden.

Beispiel:

Gegeben ist ein Rechteck mit den Seitenlängen a und b.

– Erstellen Sie eine Formel zur Berechnung des Flächeninhalts A dieses Rechtecks.

$A = a \cdot b$

Konstruktionsformat: Ein Diagramm, eine Grafik oder eine Abbildung ist vorgegeben. Die Aufgabenstellung erfordert die Ergänzung von Punkten und/oder Geraden und/oder Kurven und/oder Skalierungen bzw. Achsenbeschriftungen im Diagramm, in der Grafik bzw. in der Abbildung.

Beispiel:

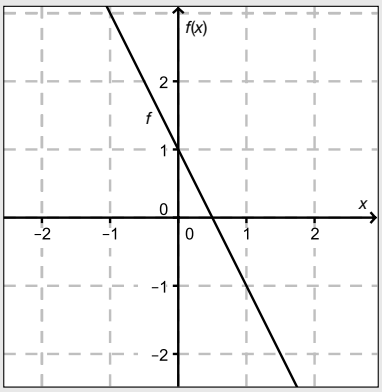

Gegeben ist eine lineare Funktion f mit $f(x) = k \cdot x + d$.

– Zeichnen Sie den Graphen einer linearen Funktion mit $k = -2$ und $d > 0$ im nachstehenden Koordinatensystem ein.

Zuordnungsformat: Dieses Antwortformat ist durch mehrere Aussagen (bzw. Tabellen oder Abbildungen) gekennzeichnet, denen mehrere Antwortmöglichkeiten gegenüberstehen. Bearbeiten Sie Aufgaben dieses Formats korrekt, indem Sie die richtigen Antwortmöglichkeiten durch Eintragen der **entsprechenden Buchstaben** den jeweils zutreffenden Aussagen zuordnen.

Beispiel:

– Ordnen Sie den zwei Gleichungen jeweils die entsprechende Bezeichnung (aus A bis D) zu.

1 + 1 = 2	A
2 · 2 = 4	C

A	Addition
B	Division
C	Multiplikation
D	Subtraktion

Multiple-Choice-Format in der Variante „1 aus 5“: Dieses Antwortformat ist durch einen Fragenstamm und fünf Antwortmöglichkeiten gekennzeichnet, wobei **eine Antwortmöglichkeit** auszuwählen ist. Bearbeiten Sie Aufgaben dieses Formats korrekt, indem Sie die zutreffende Antwortmöglichkeit ankreuzen.

Beispiel:

– Kreuzen Sie die zutreffende Gleichung an.

1 + 1 = 1	☐
2 + 2 = 4	☒
3 + 3 = 3	☐
4 + 5 = 8	☐
5 + 5 = 5	☐

So ändern Sie Ihre Antwort bei Aufgaben zum Ankreuzen:
1. Übermalen Sie das Kästchen mit der nicht mehr gültigen Antwort.
2. Kreuzen Sie dann das gewünschte Kästchen an.

1 + 1 = 3	☐
2 + 2 = 4	☒
3 + 3 = 5	☐
4 + 4 = 4	☐
5 + 5 = 9	■

Hier wurde zuerst die Antwort „5 + 5 = 9“ gewählt und dann auf „2 + 2 = 4“ geändert.

So wählen Sie eine bereits übermalte Antwort:
1. Übermalen Sie das Kästchen mit der nicht mehr gültigen Antwort.
2. Kreisen Sie das gewünschte übermalte Kästchen ein.

1 + 1 = 3	☐
2 + 2 = 4	■
3 + 3 = 5	☐
4 + 4 = 4	■
5 + 5 = 9	☐

Hier wurde zuerst die Antwort „2 + 2 = 4“ übermalt und dann wieder gewählt.

Viel Erfolg!

Aufgabe 1

Vergnügungspark

a)

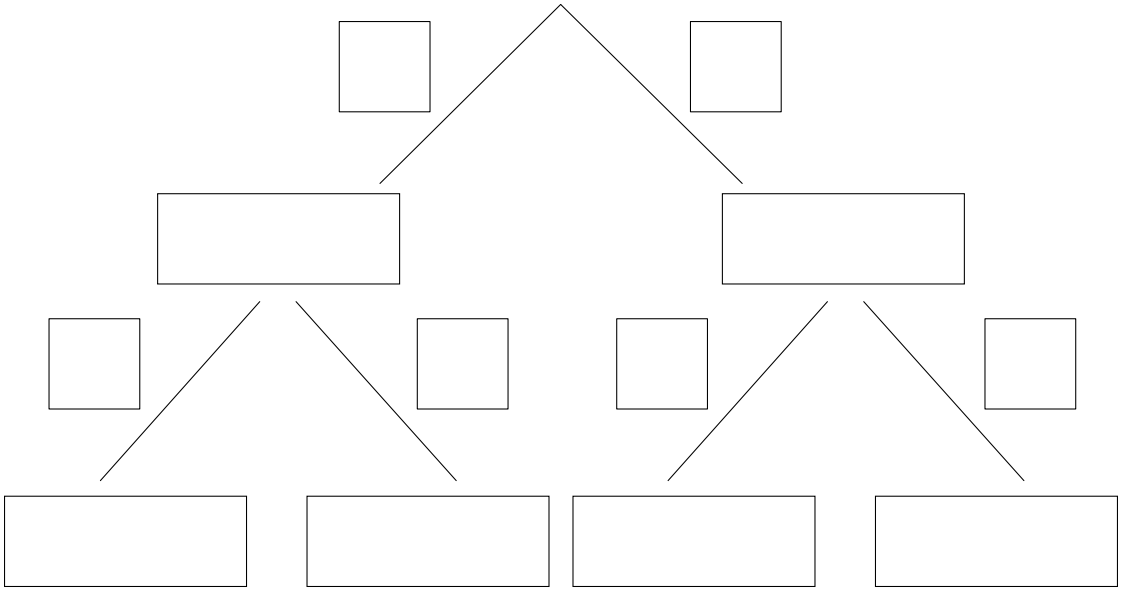

Bei einer Besucherbefragung in einem Vergnügungspark wurden folgende Daten erhoben:

60 % der Besucher sind aus dem Inland. Die Besucher aus dem Inland reisen zu 45 % mit dem PKW an, die restlichen Besucher aus dem Inland mit öffentlichen Verkehrsmitteln.
90 % der Besucher aus dem Ausland reisen mit öffentlichen Verkehrsmitteln an, die restlichen Besucher aus dem Ausland mit dem PKW.

– Vervollständigen Sie das nachstehende Baumdiagramm so, dass es den beschriebenen Sachverhalt wiedergibt. *[1 Punkt]*

b)

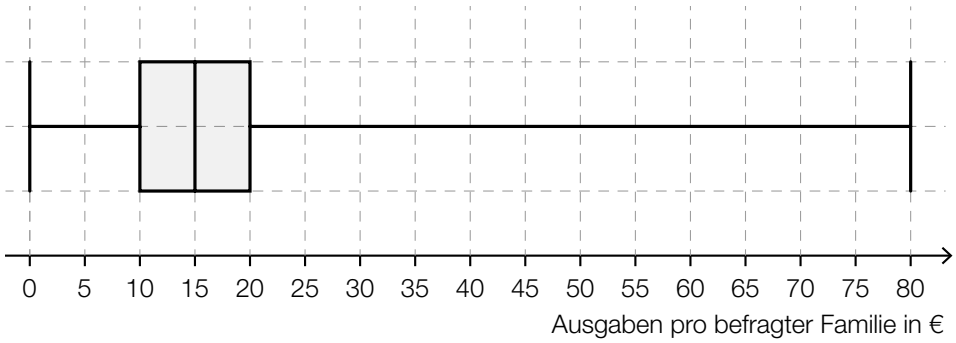

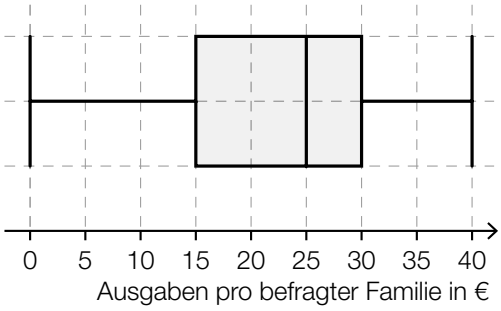

In einem Vergnügungspark werden Familien nach ihren Ausgaben befragt.

Die beiden nachstehenden Boxplots veranschaulichen die Ausgaben der befragten Familien für die Attraktionen und jene für Essen und Getränke.

Attraktionen:

Essen und Getränke:

Andreas behauptet, aus den beiden Boxplots Folgendes ablesen zu können: „Es gibt mit Sicherheit mindestens eine Familie, die insgesamt 120 Euro für Attraktionen sowie Essen und Getränke ausgibt.“

– Argumentieren Sie, dass die Behauptung von Andreas falsch ist. *[1 Punkt]*

c) Aus Erfahrung weiß man, dass eine bestimmte Attraktion des Vergnügungsparks von jeder Person mit der Wahrscheinlichkeit p genutzt wird.

Es werden 10 Personen zufällig ausgewählt.

– Kreuzen Sie dasjenige Ereignis E an, für dessen Wahrscheinlichkeit gilt: *[1 Punkt]*

$P(E) = \binom{10}{3} \cdot p^3 \cdot (1 - p)^7$ *[1 aus 5]*

Genau 3 der 10 Personen nutzen die Attraktion.	☐
Maximal 7 der 10 Personen nutzen die Attraktion.	☐
Mindestens 7 der 10 Personen nutzen die Attraktion.	☐
Genau 7 der 10 Personen nutzen die Attraktion.	☐
Höchstens 3 der 10 Personen nutzen die Attraktion.	☐

Aufgabe 2

Fußballspielen im Park

Roland und Julia spielen im Park Fußball. Roland legt den Ball auf die horizontale Wiese, nimmt Anlauf und schießt.

Die Flugbahn des Balls kann näherungsweise durch den Graphen einer Polynomfunktion 3. Grades h beschrieben werden. Dabei wird der Ball als punktförmig angenommen.

$h(x) = -0{,}003 \cdot x^3 + 0{,}057 \cdot x^2$ mit $x \geq 0$

x … horizontale Entfernung des Balls von der Abschussstelle in Metern (m)
$h(x)$ … Höhe des Balls über dem Boden an der Stelle x in m

a) – Ermitteln Sie den für diesen Sachzusammenhang größtmöglichen sinnvollen Definitionsbereich für die Funktion h. *[1 Punkt]*
– Berechnen Sie den höchsten Punkt der Flugbahn. *[1 Punkt]*

b) Julia fängt den Ball aus einer Höhe von 1,80 m.

– Ermitteln Sie die beiden horizontalen Entfernungen von der Abschussstelle, an denen Julia sich dabei befinden kann. *[1 Punkt]*

c) Roland überlegt, ob er bei diesem Schuss den Ball über ein 2,8 m hohes Klettergerüst, das in direkter Schussrichtung 10 m von der Abschussstelle entfernt steht, schießen könnte.

– Überprüfen Sie nachweislich, ob der Ball bei diesem Schuss tatsächlich über das Klettergerüst fliegen kann. *[1 Punkt]*

Aufgabe 3

Medikamentenabbau

Der Abbau von Medikamenten im Körper kann näherungsweise durch exponentielle Modelle beschrieben werden.

a) Die nachstehende Tabelle gibt an, welche Menge $N(t)$ eines bestimmten Medikaments zur Zeit t im Körper vorhanden ist:

t in h	0	2	4
$N(t)$ in mg	100	60	36

– Erklären Sie, warum die in der Tabelle angegebenen Daten die Beschreibung des Medikamentenabbaus durch ein exponentielles Modell nahelegen. *[1 Punkt]*
– Erstellen Sie eine Gleichung derjenigen Exponentialfunktion N, die diesen Medikamentenabbau beschreibt. *[1 Punkt]*
– Berechnen Sie diejenige Menge des Medikaments, die zur Zeit $t = 3$ h im Körper vorhanden ist. *[1 Punkt]*

b)

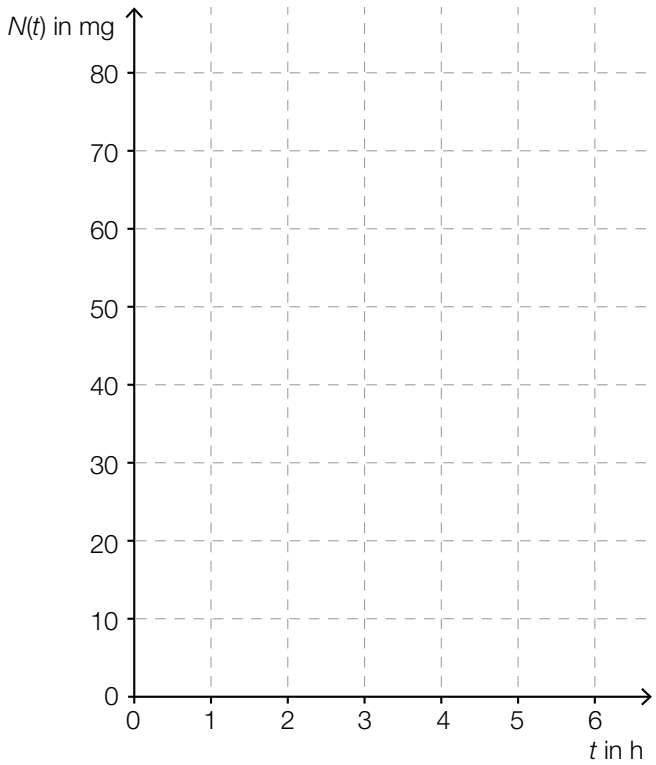

Ein anderes Medikament hat im Körper die Halbwertszeit 1,5 h. Am Anfang ($t = 0$ h) sind 80 mg des Medikaments im Körper vorhanden.
Der Medikamentenabbau im Körper kann näherungsweise durch eine Exponentialfunktion N beschrieben werden.

– Zeichnen Sie im nachstehenden Koordinatensystem den Graphen von N im Zeitintervall [0 h; 6 h] ein. *[1 Punkt]*

c) Ein Medikament hat im Körper eine Halbwertszeit $T_{1/2}$.

– Kreuzen Sie die zutreffende Aussage an. *[1 aus 5]* *[1 Punkt]*

Nach einer Zeitdauer von $3 \cdot T_{1/2}$ ist $\frac{1}{6}$ der Ausgangsmenge vorhanden.	☐
Nach einer Zeitdauer von $2 \cdot T_{1/2}$ sind 75 % der Ausgangsmenge abgebaut.	☐
Nach einer Zeitdauer von $2 \cdot T_{1/2}$ sind 50 % der Ausgangsmenge vorhanden.	☐
Nach einer Zeitdauer von $3 \cdot T_{1/2}$ ist weniger als $\frac{1}{8}$ der Ausgangsmenge abgebaut.	☐
Nach einer Zeitdauer von $5 \cdot T_{1/2}$ sind 10 % der Ausgangsmenge vorhanden.	☐

d) Der Abbau eines anderen Medikaments im Körper kann näherungsweise durch die Funktion N beschrieben werden:

$N(t) = 200 \cdot e^{-0{,}3 \cdot t}$

t ... Zeit ab Verabreichung des Medikaments in h
$N(t)$ ... vorhandene Menge des Medikaments im Körper zur Zeit t in mg

Das Medikament muss wieder verabreicht werden, sobald nur noch 15 % der Ausgangsmenge im Körper vorhanden sind.

– Berechnen Sie denjenigen Zeitpunkt, zu dem das Medikament wieder verabreicht werden muss. *[1 Punkt]*

Aufgabe 4

Rohmilchproduktion

a) Im Jahr 1995 betrug die Rohmilchproduktion der Kühe in Österreich insgesamt 2,948 Millionen Tonnen, im Jahr 2013 betrug sie 3,393 Millionen Tonnen. Die jährliche absolute Zunahme der Rohmilchproduktion wird als konstant angenommen.

– Erstellen Sie eine Gleichung der Funktion f, die die Rohmilchproduktion in Abhängigkeit von der Zeit t beschreibt. Wählen Sie $t = 0$ für das Jahr 1995. *[1 Punkt]*

– Berechnen Sie mithilfe der Funktion f die voraussichtliche Rohmilchproduktion im Jahr 2017. *[1 Punkt]*

b) In der nachstehenden Tabelle ist die durchschnittliche Jahresmilchleistung pro Kuh in Kilogramm (kg) für einige ausgewählte europäische Länder im Jahr 2012 angegeben.

Land	durchschnittliche Jahresmilchleistung pro Kuh in kg
Deutschland	7 280
Dänemark	8 701
Italien	5 650
Österreich	6 418
Rumänien	3 429
Slowakei	6 501
Tschechien	7 705
Ungarn	7 184

– Ermitteln Sie, um wie viel Prozent die durchschnittliche Jahresmilchleistung pro Kuh in Dänemark höher als jene in Rumänien war. *[1 Punkt]*

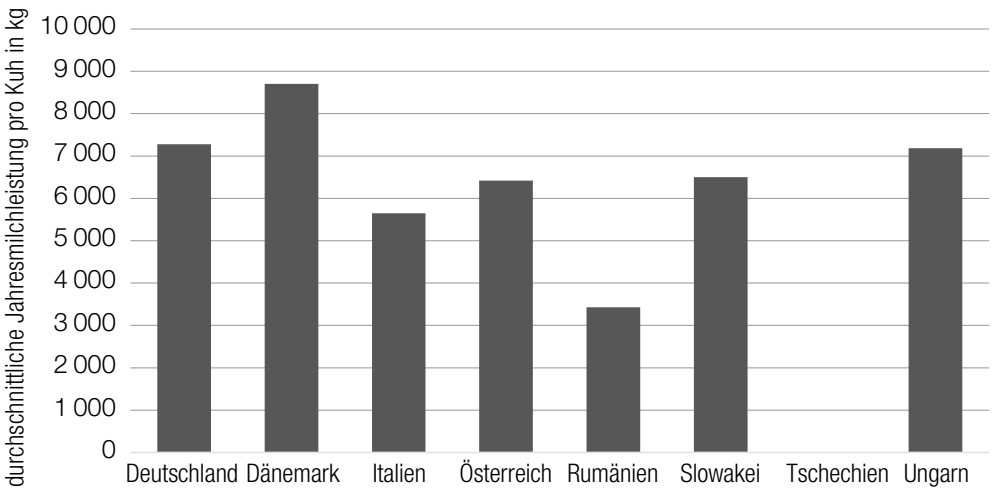

Diese Daten sind, mit Ausnahme der durchschnittlichen Jahresmilchleistung pro Kuh in Tschechien, im nachstehenden Diagramm dargestellt.

– Zeichnen Sie im obigen Diagramm die fehlende Säule für Tschechien ein. *[1 Punkt]*

c) In Österreich produzierte Rohmilch enthält unmittelbar nach dem Melken durchschnittlich 20 000 Keime pro Milliliter (ml). Ein Modell geht davon aus, dass sich die Anzahl der Keime alle 25 Minuten verdoppelt.

– Argumentieren Sie, dass die unten angegebene Funktion N nicht diesem Modell entspricht.

$N(t) = 20\,000 + 800 \cdot t$

t … Zeit nach dem Melken in min
$N(t)$ … Anzahl der Keime pro ml zur Zeit t *[1 Punkt]*

Aufgabe 5

Der Bodensee

a)

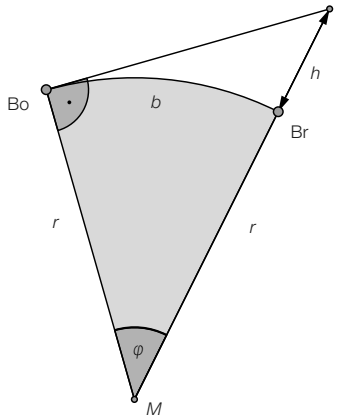

Der Bodensee misst in seiner längsten Ausdehnung von Bregenz (Br) bis Bodman (Bo) 66 Kilometer (km). Aufgrund der Erdkrümmung ist von Bregenz aus das Seeufer bei Bodman nicht zu sehen (siehe nachstehende nicht maßstabgetreue Skizze):

r … Erdradius (6371 km)
b … Bogenlänge, entspricht der Entfernung zwischen Bregenz und Bodman
M … Erdmittelpunkt

– Berechnen Sie den Winkel φ. *[1 Punkt]*

Um bei sehr guten Sichtverhältnissen von Bregenz aus das Seeufer bei Bodman sehen zu können, muss sich ein Beobachter in Bregenz mindestens auf einer Höhe h über dem Seeniveau befinden (siehe obige nicht maßstabgetreue Skizze).

– Berechnen Sie die Höhe h. *[1 Punkt]*

b)

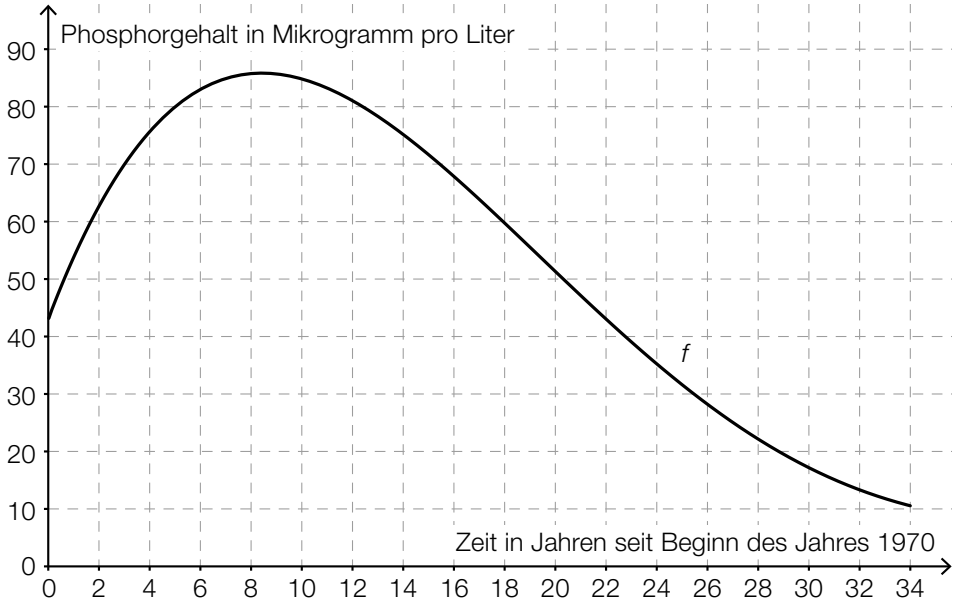

Der Phosphorgehalt im Bodensee kann im Zeitraum von 1970 bis 2004 näherungsweise durch eine Polynomfunktion f beschrieben werden.

– Ermitteln Sie mithilfe des oben dargestellten Graphen von f die mittlere Änderungsrate des Phosphorgehalts im Zeitintervall [12; 18]. *[1 Punkt]*
– Dokumentieren Sie in Worten, wie man mittels Differenzialrechnung berechnen kann, wann der Phosphorgehalt am stärksten gesunken ist. *[1 Punkt]*

c)

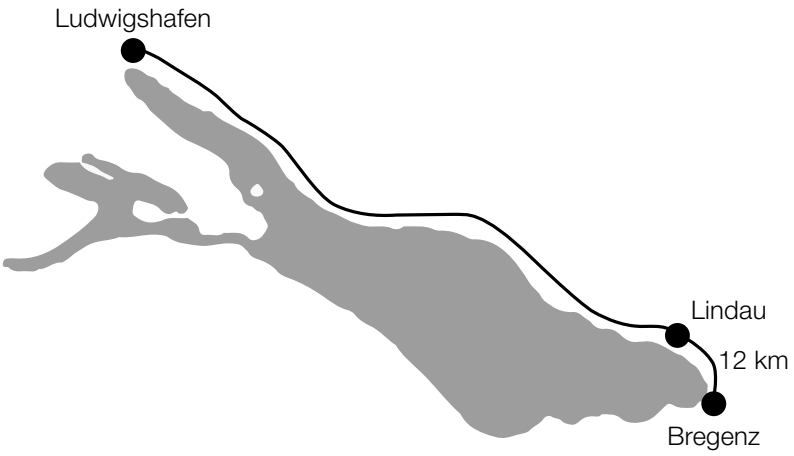

Sabine und Johanna fahren mit ihren Fahrrädern auf einem Radweg in Richtung Ludwigshafen (siehe nachstehende Skizze). Sabine startet im 12 Kilometer von Bregenz entfernten Lindau und fährt mit einer konstanten Geschwindigkeit von 15 km/h. Johanna startet mit einem E-Bike eine Stunde später in Bregenz und fährt mit einer konstanten Geschwindigkeit von 30 km/h.

Sabines Entfernung von Bregenz kann näherungsweise durch die lineare Funktion S beschrieben werden.

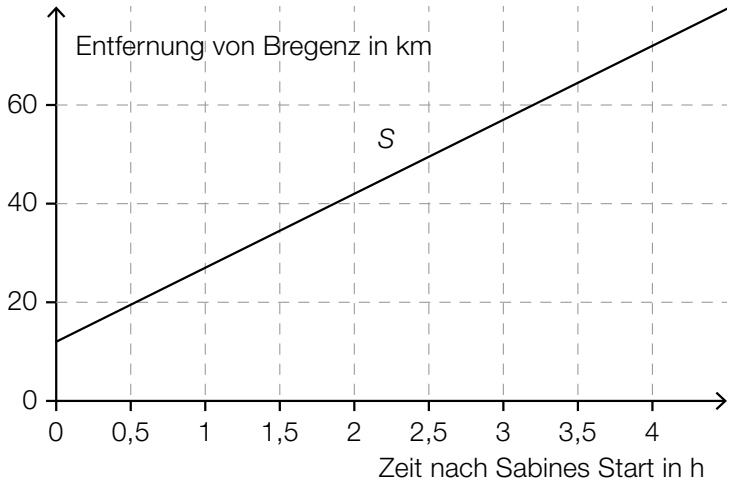

– Zeichnen Sie im obigen Diagramm den Graphen der linearen Funktion J ein, der Johannas Entfernung von Bregenz darstellt. *[1 Punkt]*
– Lesen Sie ab, wie lange Johanna unterwegs ist, bis sie Sabine einholt. *[1 Punkt]*

Auch Otto fährt auf diesem Radweg von Bregenz in Richtung Ludwigshafen. Seine Geschwindigkeit kann durch eine Funktion v beschrieben werden.

t ... Zeit in h
$v(t)$ ... Geschwindigkeit zur Zeit t in km/h

– Beschreiben Sie unter Angabe der entsprechenden Einheit, was mit $\int_0^2 v(t)\,dt$ im gegebenen Sachzusammenhang berechnet wird. *[1 Punkt]*

Aufgabe 6 (Teil B)

Leistungsdiagnostik im Sport

Bei höherer Belastung benötigt der Körper mehr Sauerstoff und produziert als „Abfallprodukt“ Laktat.

Ab einer gewissen Laktatkonzentration ist das Herz-Kreislauf-System nicht mehr in der Lage, die arbeitenden Muskeln mit genügend Sauerstoff zu versorgen. Diese Laktatkonzentration heißt *anaerobe Schwelle*.

a) Für einen bestimmten Sportler kann die Laktatkonzentration in Abhängigkeit von der Geschwindigkeit beim Laufen näherungsweise durch die Funktion f beschrieben werden:

$f(x) = 0{,}0461 \cdot e^{0{,}29 \cdot x} + 0{,}9$

x ... Geschwindigkeit beim Laufen in Kilometern pro Stunde (km/h)
$f(x)$ ... Laktatkonzentration bei der Geschwindigkeit x in Millimol pro Liter Blut (mmol/L)

Erreicht die Laktatkonzentration die anaerobe Schwelle, so beträgt der Steigungswinkel von f an dieser Stelle 45°.

– Bestimmen Sie die anaerobe Schwelle dieses Sportlers. *[1 Punkt]*

b) Bei einem bestimmten Sportler wird die Herzschlagfrequenz in Abhängigkeit von der Laufgeschwindigkeit bestimmt:

Laufgeschwindigkeit in Kilometern pro Stunde	11,0	11,5	12,0	12,5	13,0	13,5	14,0	14,5
Herzschlagfrequenz in min^{-1}	140	150	162	168	175	182	190	200

Die Herzschlagfrequenz in Abhängigkeit von der Laufgeschwindigkeit soll mithilfe einer linearen Ausgleichsfunktion beschrieben werden.

– Bestimmen Sie eine Gleichung dieser linearen Ausgleichsfunktion. *[1 Punkt]*

c)

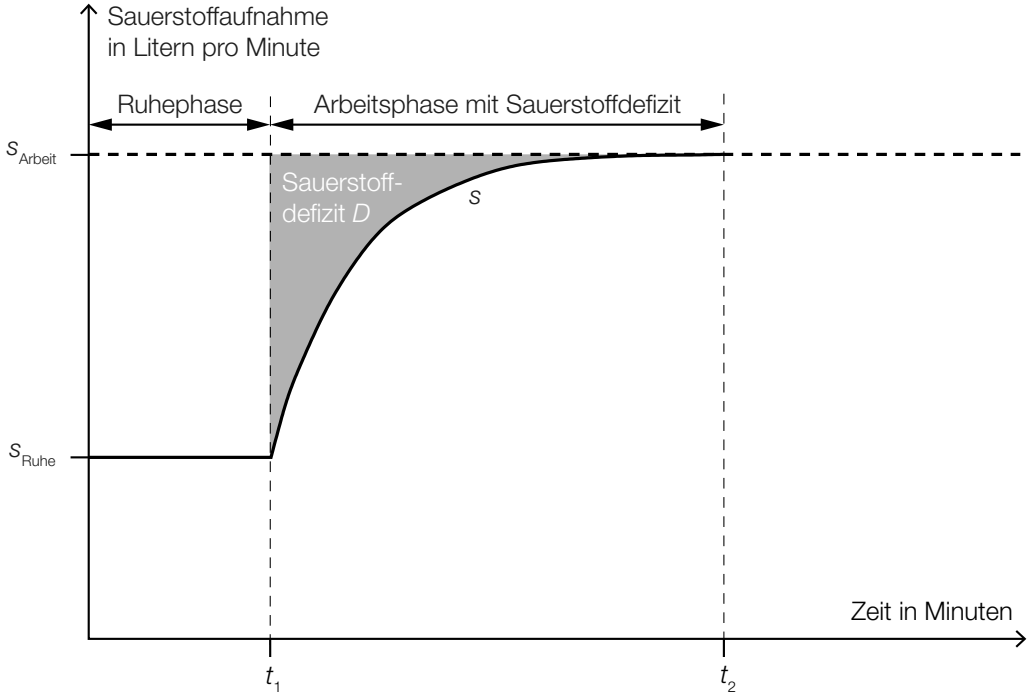

Nach Beginn einer körperlichen Belastung beim Sport (Arbeitsphase) passt sich das Atmungssystem nur verzögert dem erhöhten Sauerstoffbedarf an. Erst nach einigen Minuten wird eine ausreichende Versorgung erreicht. Bis dahin kommt es zu einem Sauerstoffdefizit.

– Stellen Sie eine Formel auf, mit der man das Sauerstoffdefizit D (grau markierte Fläche in obiger Skizze) berechnen kann, wenn eine Gleichung der Funktion s bekannt ist.

$D =$ _____ *[1 Punkt]*

– Geben Sie die Einheit von D an. *[1 Punkt]*

d) Das Absinken der Sauerstoffaufnahme nach Beendigung einer körperlichen Belastung beim Sport kann mit der folgenden Differenzialgleichung beschrieben werden:

$$\frac{dy}{dt} = -1{,}386 \cdot (y - 0{,}3)$$

t ... Zeit nach Beendigung der körperlichen Belastung in Minuten (min)
$y(t)$ ... Sauerstoffaufnahme zur Zeit t in Litern pro Minute (L/min)

– Lösen Sie diese Differenzialgleichung mithilfe der Methode *Trennen der Variablen*. *[1 Punkt]*

Aufgabe 7 (Teil B)

Bodenunebenheiten

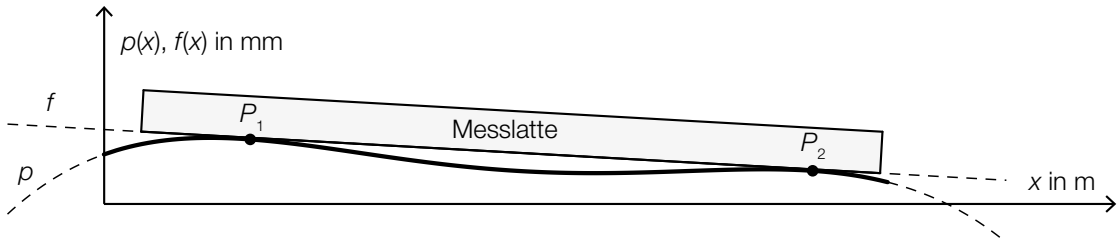

Um Unebenheiten eines Bodens festzustellen, wird eine Messlatte verwendet.

Das Profil des Bodens kann näherungsweise durch den Graphen einer Polynomfunktion p beschrieben werden, die Unterkante der Messlatte kann durch den Graphen einer linearen Funktion f beschrieben werden.

a) Die Messlatte berührt den Boden in den Punkten $P_1 = (x_1|p(x_1))$ und $P_2 = (x_2|p(x_2))$.
Die Steigung der linearen Funktion f ist k.

Eine der folgenden Aussagen stimmt nicht mit der obigen Abbildung überein.

– Kreuzen Sie die <u>nicht</u> zutreffende Aussage an. *[1 aus 5]* *[1 Punkt]*

$k = \frac{p(x_2) - p(x_1)}{x_2 - x_1}$	☐
$p'(x_1) = 0$	☐
$p'(x_2) = k$	☐
$p'(x_1) = p'(x_2)$	☐
$f(x_1) = p(x_1)$	☐

b) – Begründen Sie, warum der Grad der in der obigen Abbildung dargestellten Polynomfunktion p größer oder gleich 4 sein muss. *[1 Punkt]*

c) Der Graph der Polynomfunktion p mit $p(x) = a \cdot x^4 + b \cdot x^3 + c \cdot x^2 + d \cdot x + e$ verläuft durch die folgenden 5 Punkte:

$A = (0|1{,}8)$, $B = (0{,}25|2{,}1)$, $C = (0{,}5|0{,}4)$, $D = (0{,}75|0{,}7)$, $E = (1|0{,}5)$

x ... horizontale Koordinate in Metern (m)
$p(x)$ ... vertikale Koordinate in Millimetern (mm)

– Stellen Sie ein Gleichungssystem zur Berechnung der Koeffizienten dieser Polynomfunktion p auf. *[1 Punkt]*
– Ermitteln Sie die Koeffizienten dieser Polynomfunktion p. *[1 Punkt]*

d)

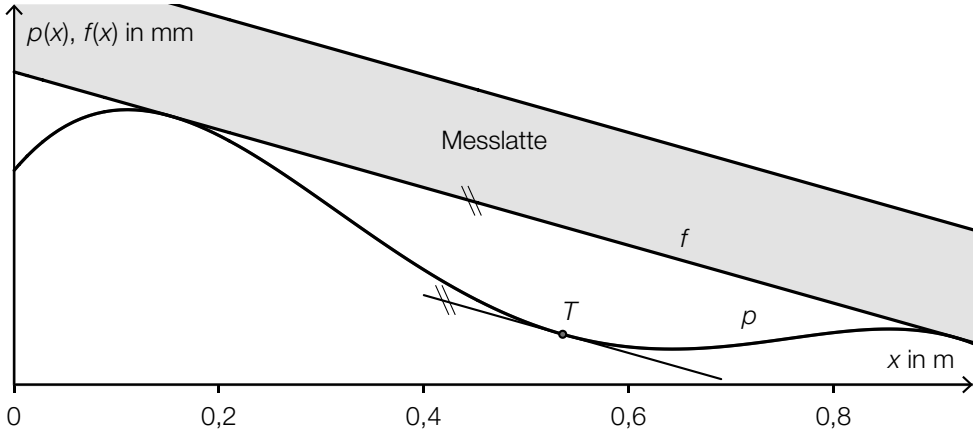

Um die Unebenheit eines anderen Bodens zu ermitteln, soll der Punkt T bestimmt werden. Im Punkt T ist die Tangente an den Graphen von p parallel zur Geraden f (siehe nachstehende Skizze).

Es gilt:

$p(x) = -70{,}000 \cdot x^4 + 150{,}000 \cdot x^3 - 100{,}000 \cdot x^2 + 17{,}000 \cdot x + 3{,}000$
$f(x) = -4{,}046 \cdot x + 4{,}378$

x ... horizontale Koordinate in Metern (m)
$p(x)$, $f(x)$ ... vertikale Koordinate in Millimetern (mm)

– Erstellen Sie eine Gleichung, mit der die x-Koordinate des Punktes T berechnet werden kann. *[1 Punkt]*
– Berechnen Sie die x-Koordinate des Punktes T. *[1 Punkt]*

Aufgabe 8 (Teil B)

Prismen und Linsen

Der Verlauf eines Lichtstrahls durch ein Glasprisma wird als *Strahlengang* bezeichnet.

a) In einem Spezialglas beträgt die Lichtgeschwindigkeit 205 337 300 m/s.

In einem aus diesem Glas gefertigten Prisma beträgt die Länge des Strahlengangs 5 cm.

– Berechnen Sie, wie viele Sekunden es dauert, bis ein Lichtstrahl dieses Prisma durchquert hat. *[1 Punkt]*

b)

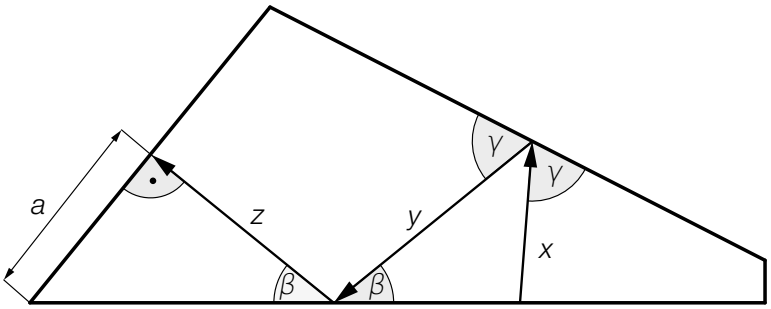

Ein Strahlengang durch ein Glasprisma einer Filmkamera kann folgendermaßen dargestellt werden:

Hinweis: Die Skizze ist nicht maßstabgetreu!

$a = 0{,}50$ cm
$x = 0{,}55$ cm
$\beta = 40°$
$\gamma = 68°$

– Berechnen Sie die Länge $x + y + z$ des Strahlengangs. *[3 Punkte]*

c) Bei der Abbildung eines Gegenstands mithilfe einer Sammellinse gelten folgende Beziehungen:

$$\frac{B}{G} = \frac{b}{g} \quad \text{und} \quad b = \frac{g \cdot f}{g - f}$$

B ... Höhe des Bildes
G ... Höhe des Gegenstands
b ... Abstand des Bildes von der Linse
g ... Abstand des Gegenstands von der Linse
f ... Brennweite der Linse

– Kreuzen Sie die zutreffende Aussage an. *[1 aus 5]* *[1 Punkt]*

Wenn $g = 3 \cdot f$ gilt, dann ist B größer als G.	☐
Wenn $g = 3 \cdot f$ gilt, dann ist $B = G$.	☐
Wenn $g = 2 \cdot f$ gilt, dann ist B kleiner als G.	☐
Wenn $g = 2 \cdot f$ gilt, dann ist $B = G$.	☐
Wenn $g = 2 \cdot f$ gilt, dann ist B größer als G.	☐

d) Ein Unternehmen fertigt Linsen aus Glas für industrielle Anwendungen. Die Dicke spezieller Linsen (gemessen in der Linsenmitte) erweist sich als annähernd normalverteilt mit dem Erwartungswert μ und der Standardabweichung σ:

$\mu = 12{,}000$ mm
$\sigma = 0{,}060$ mm

– Berechnen Sie dasjenige um μ symmetrische Intervall, in dem die Dicke einer zufällig ausgewählten Linse mit einer Wahrscheinlichkeit von 90 % liegt. *[1 Punkt]*

Eine Linse erreicht Präzisionsqualität, wenn die Abweichung vom Erwartungswert nicht mehr als ±0,040 mm beträgt.

– Berechnen Sie die Wahrscheinlichkeit, dass eine zufällig ausgewählte Linse Präzisionsqualität hat. *[1 Punkt]*

Aufgabe 9 (Teil B)

Sinkende Kugeln

Die Sinkgeschwindigkeit einer in einer Flüssigkeit sinkenden Metallkugel kann durch eine Funktion v beschrieben werden:

$v(t) = g \cdot \tau \cdot \left(1 - e^{-\frac{t}{\tau}}\right)$ mit $t \geq 0$

t ... Zeit ab Beginn des Sinkens in Sekunden (s)
$v(t)$ ... Sinkgeschwindigkeit zur Zeit t in Metern pro Sekunde (m/s)
τ ... Zeitkonstante in s mit $\tau > 0$
g ... Erdbeschleunigung ($g \approx 9{,}81$ m/s^2)

a) – Begründen Sie mathematisch, warum die Sinkgeschwindigkeit ständig zunimmt. *[1 Punkt]*

b)

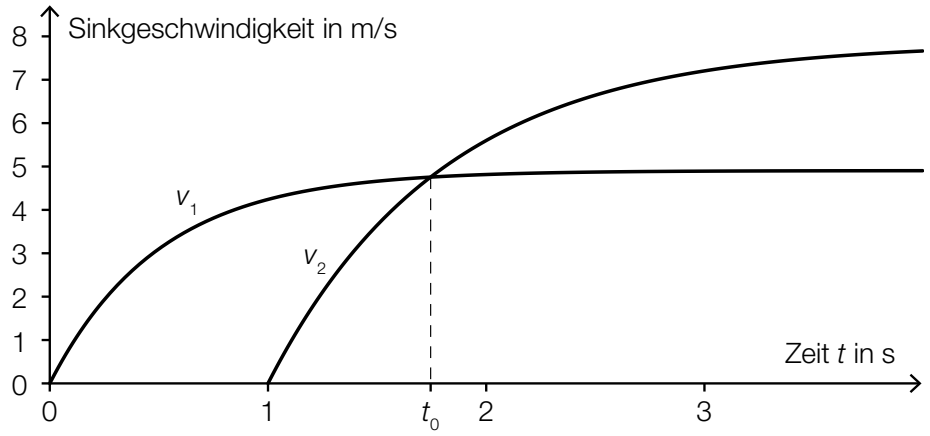

Eine Kugel K_2 beginnt 1 Sekunde nach einer Kugel K_1 zu sinken.

In der nachstehenden Grafik sind die Sinkgeschwindigkeit v_1 der Kugel K_1 und die Sinkgeschwindigkeit v_2 der Kugel K_2 dargestellt. Die Zeitkonstante der Sinkgeschwindigkeit v_2 beträgt $\tau_2 = 0{,}8$ s.

– Erstellen Sie eine Gleichung der Funktion v_2 für $t \geq 1$. *[1 Punkt]*

Zum Zeitpunkt t_0 ist die Beschleunigung der Kugel K_2 größer als die Beschleunigung der Kugel K_1.

– Beschreiben Sie, wie man dies in der obigen Grafik erkennen kann. *[1 Punkt]*

c) Die Sinkgeschwindigkeit einer bestimmten Kugel kann durch die Funktion v beschrieben werden:

$v(t) = g \cdot 0{,}25 \cdot \left(1 - e^{-\frac{t}{0{,}25}}\right)$ mit $t \geq 0$

t ... Zeit ab Beginn des Sinkens in s
$v(t)$ ... Sinkgeschwindigkeit zur Zeit t in m/s

– Berechnen Sie denjenigen Weg, den die Kugel in der ersten Sekunde zurücklegt. *[1 Punkt]*

Im Zeitintervall $[0; t_1]$ legt die Kugel einen Weg von 8 m zurück.

– Bestimmen Sie die Zeit t_1. *[1 Punkt]*